Pädagogische Hochschule
Zentralschweiz · Zug

C.E.P.
Colegio Europeo
Panamá

Ejercicios de concentración

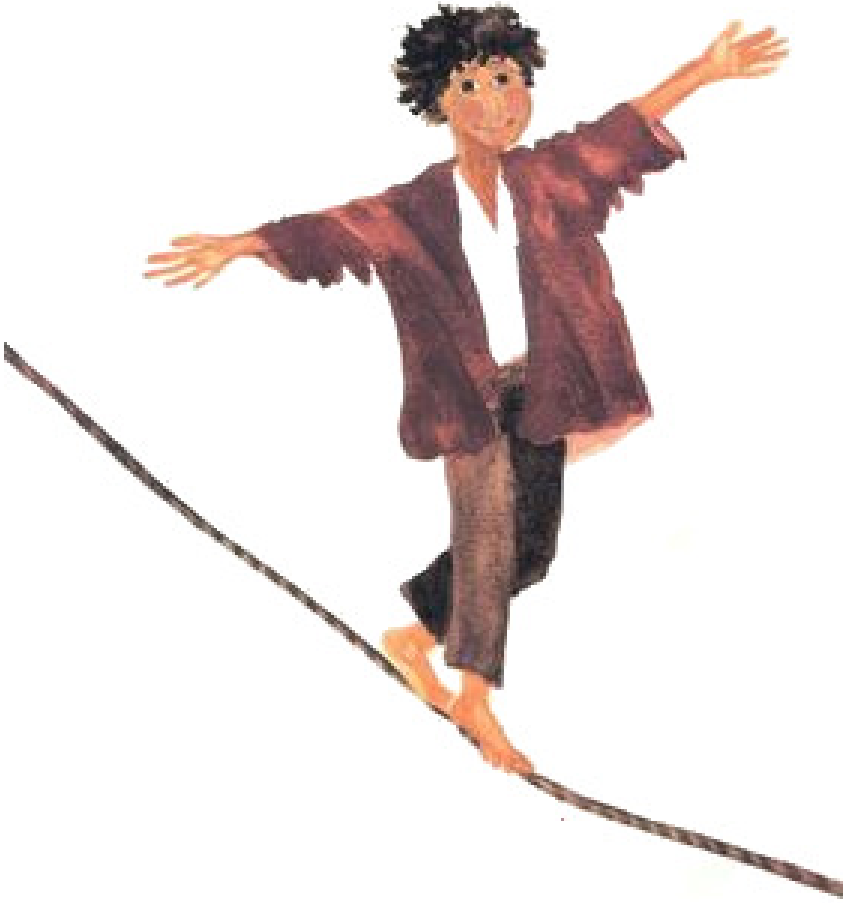

Continúa las secuencias.

1 3 5 7 1 3 _____

W N M W N_____

B S E B S_____

□ O © □ O _____

× ≈ € ≠ ≠€≈× ×≈€≠ _____

5 6 5 6 7 5 6 _____

☺ ☺ ☹ ☺ ☺ _____

Busca los iguales y di o anota, donde se encuentra la diferencia con el dibujo que es diferente.

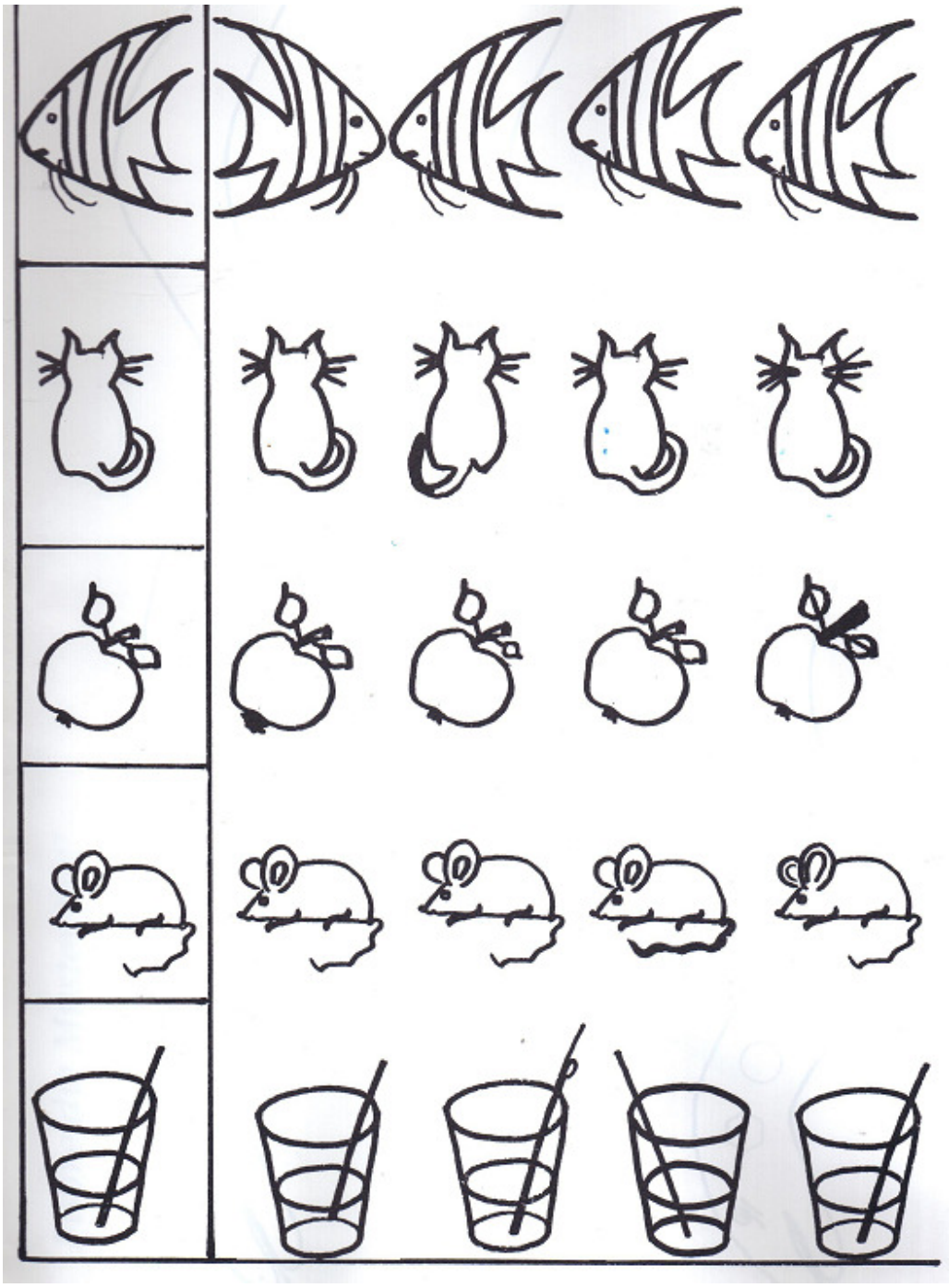

Busca los símbolos iguales y anota la cantidad de cada uno.

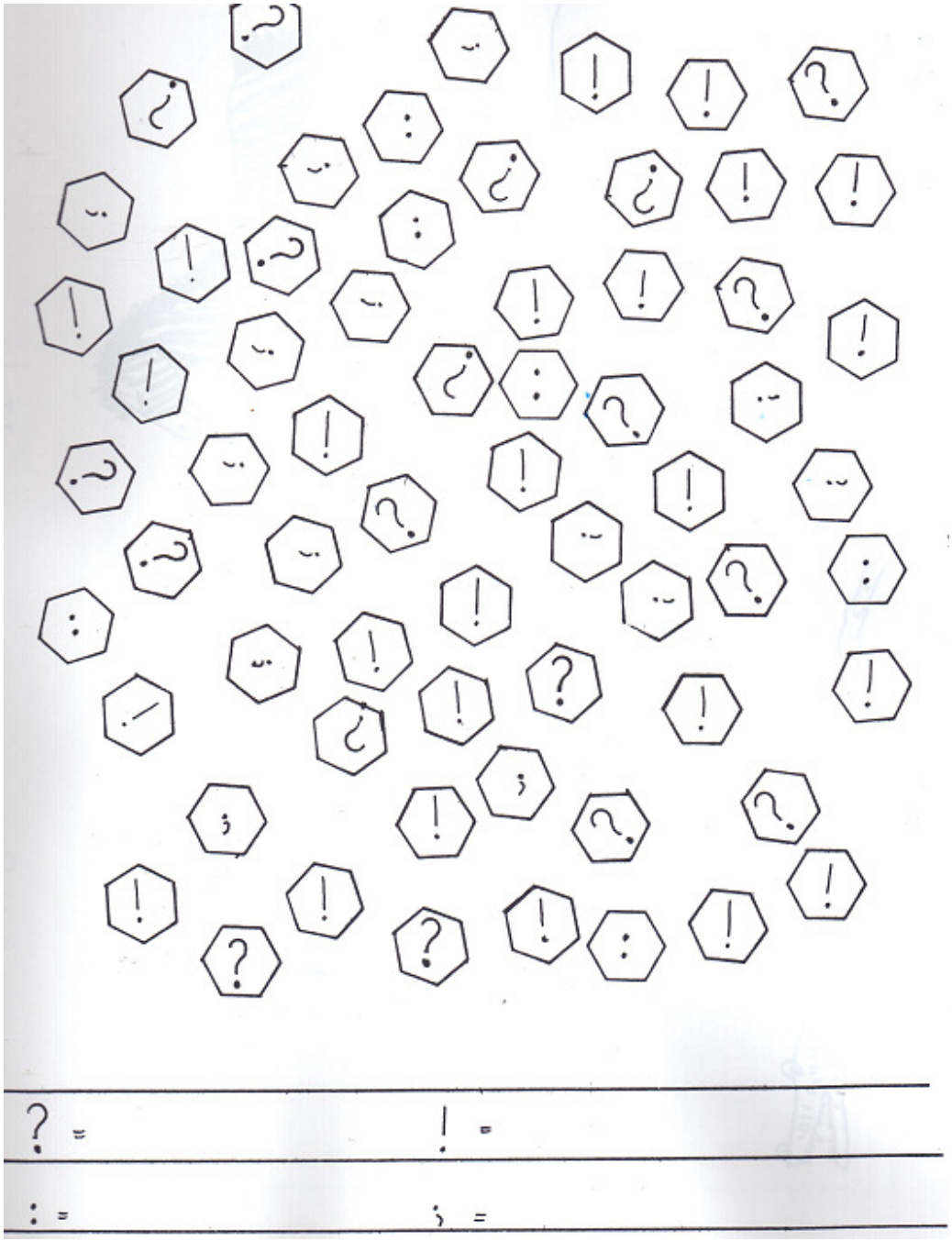

¿Cómo encuentra la abeja su colmena?

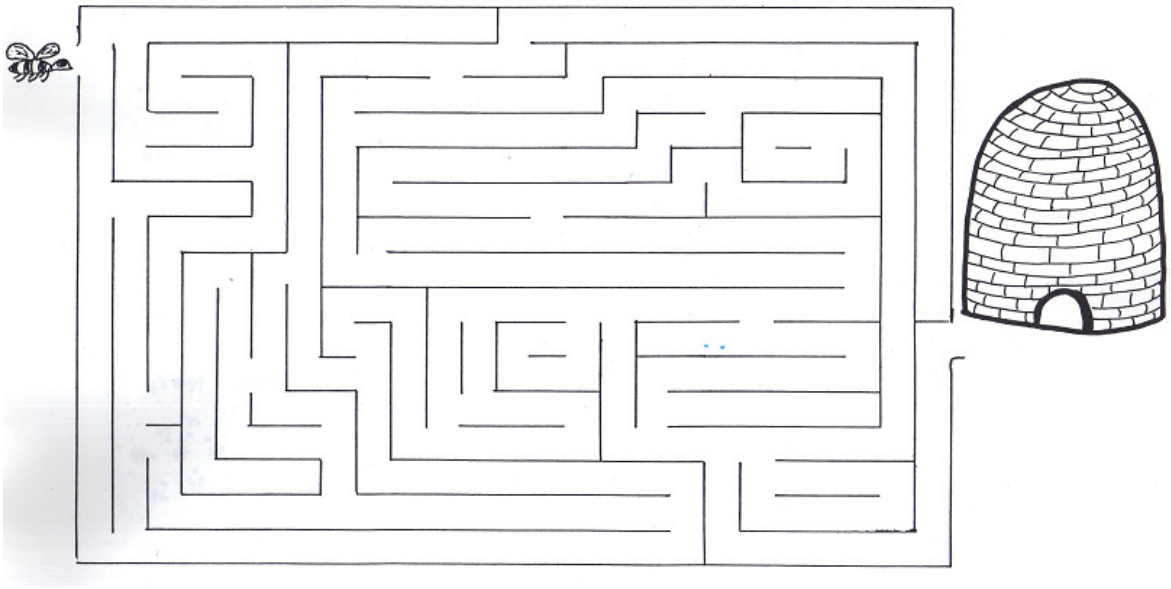

Una los números de 1 a 98.

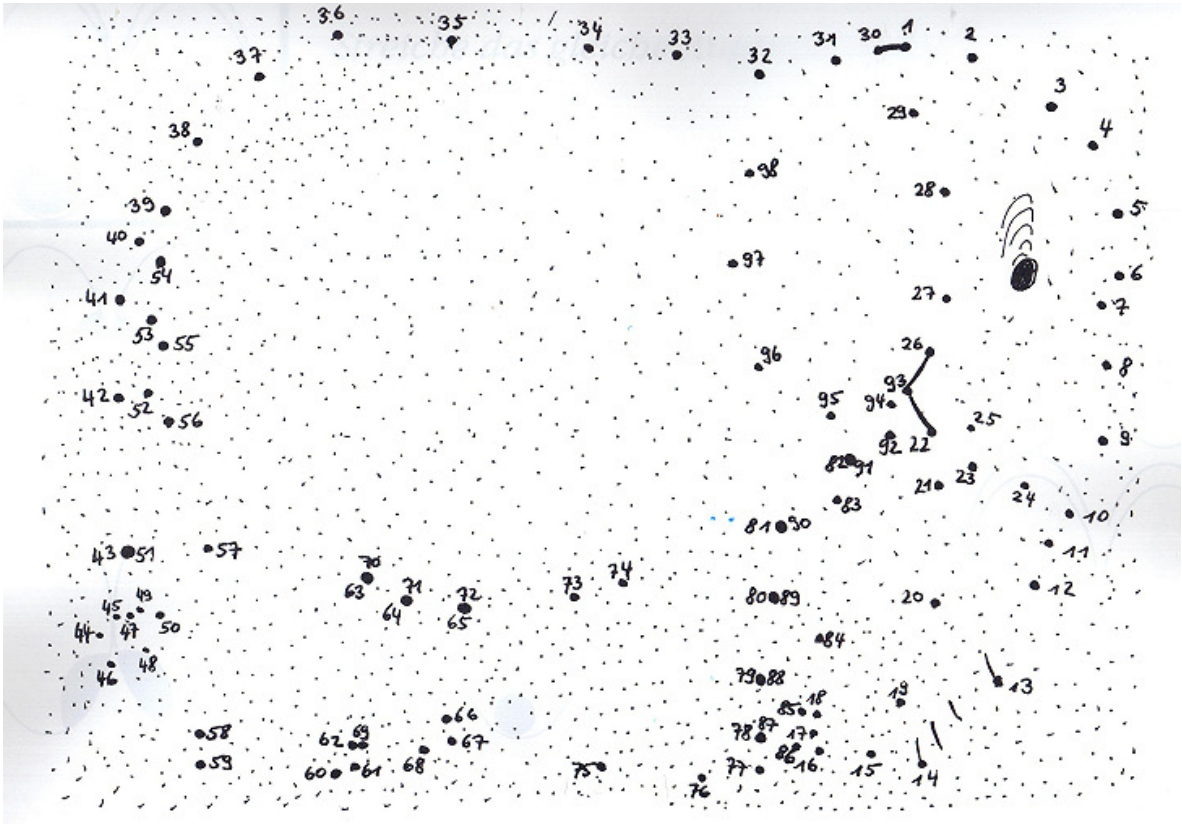

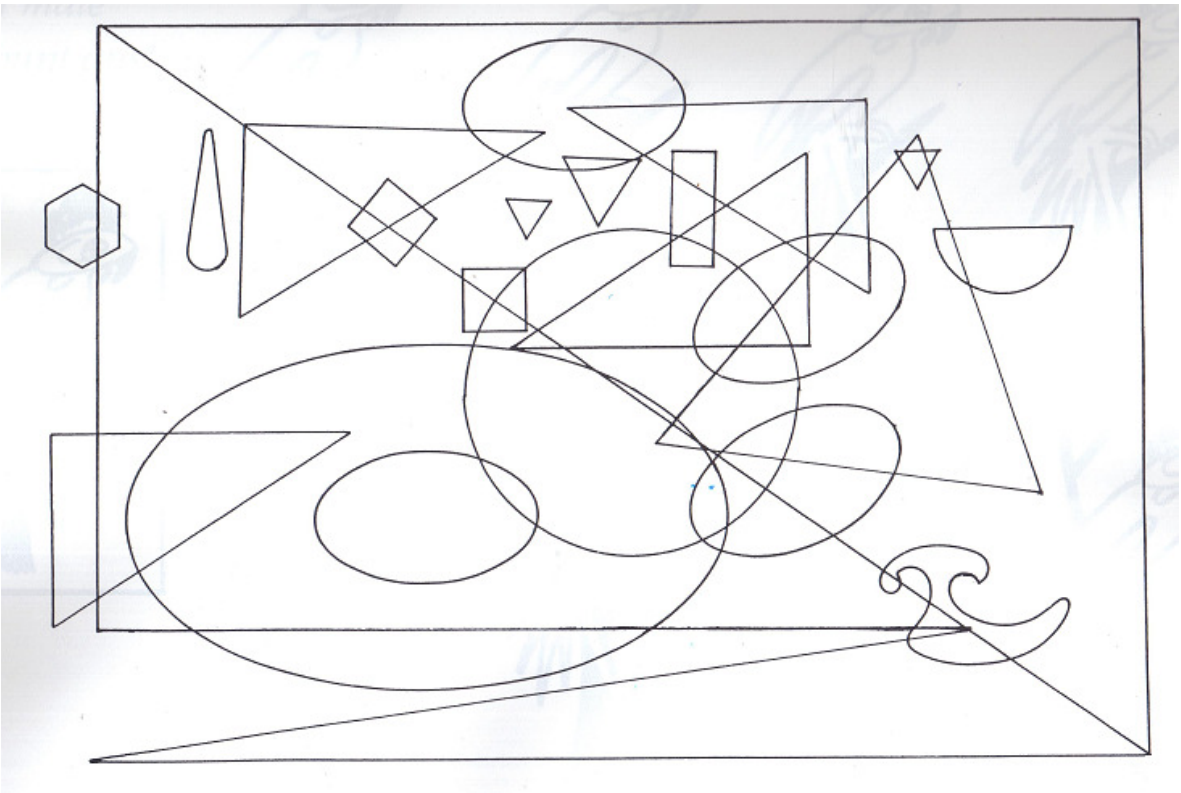

¿Cuántos triángulos ves?

¿Cuántos tenedores ves?

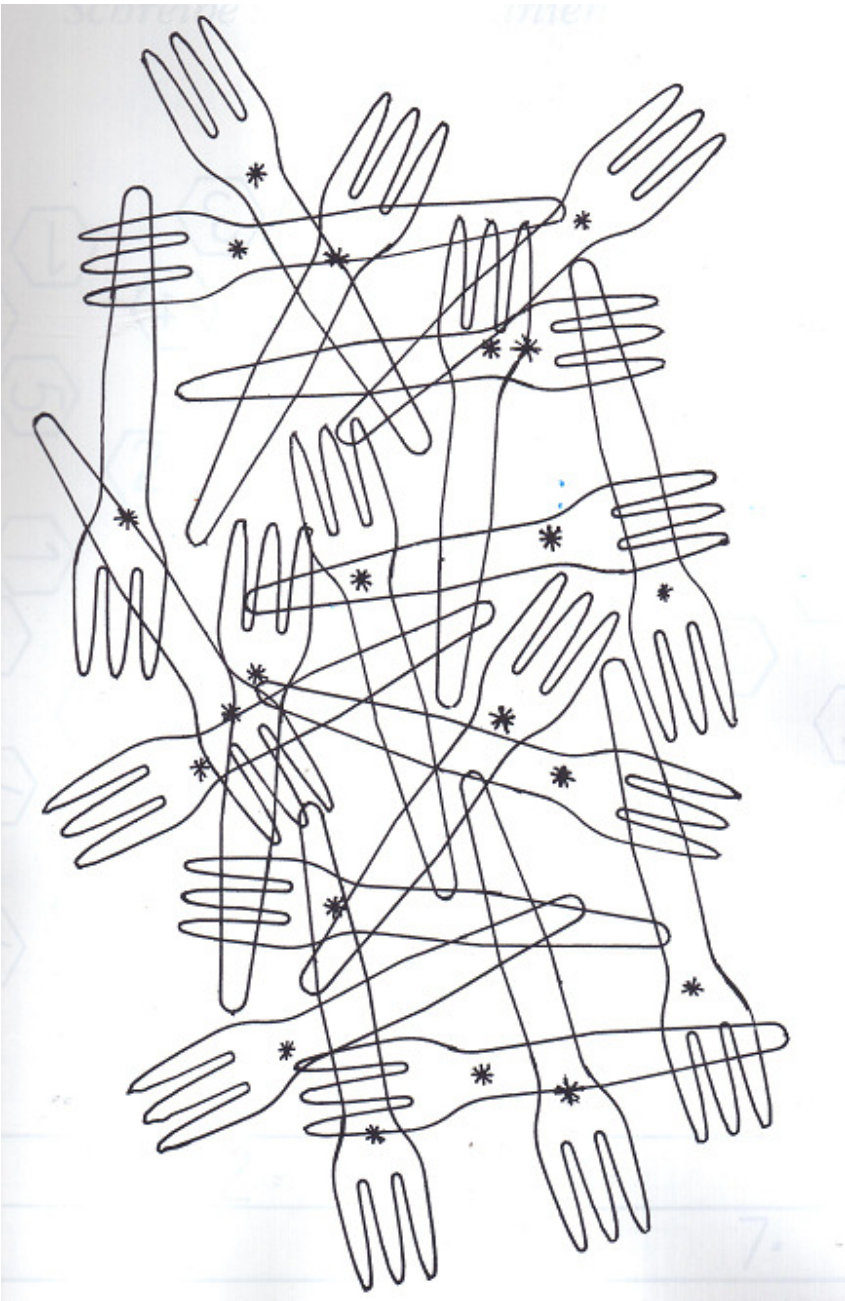

¿Cuántas veces encuentras los mismos números? Anótalo abajo.

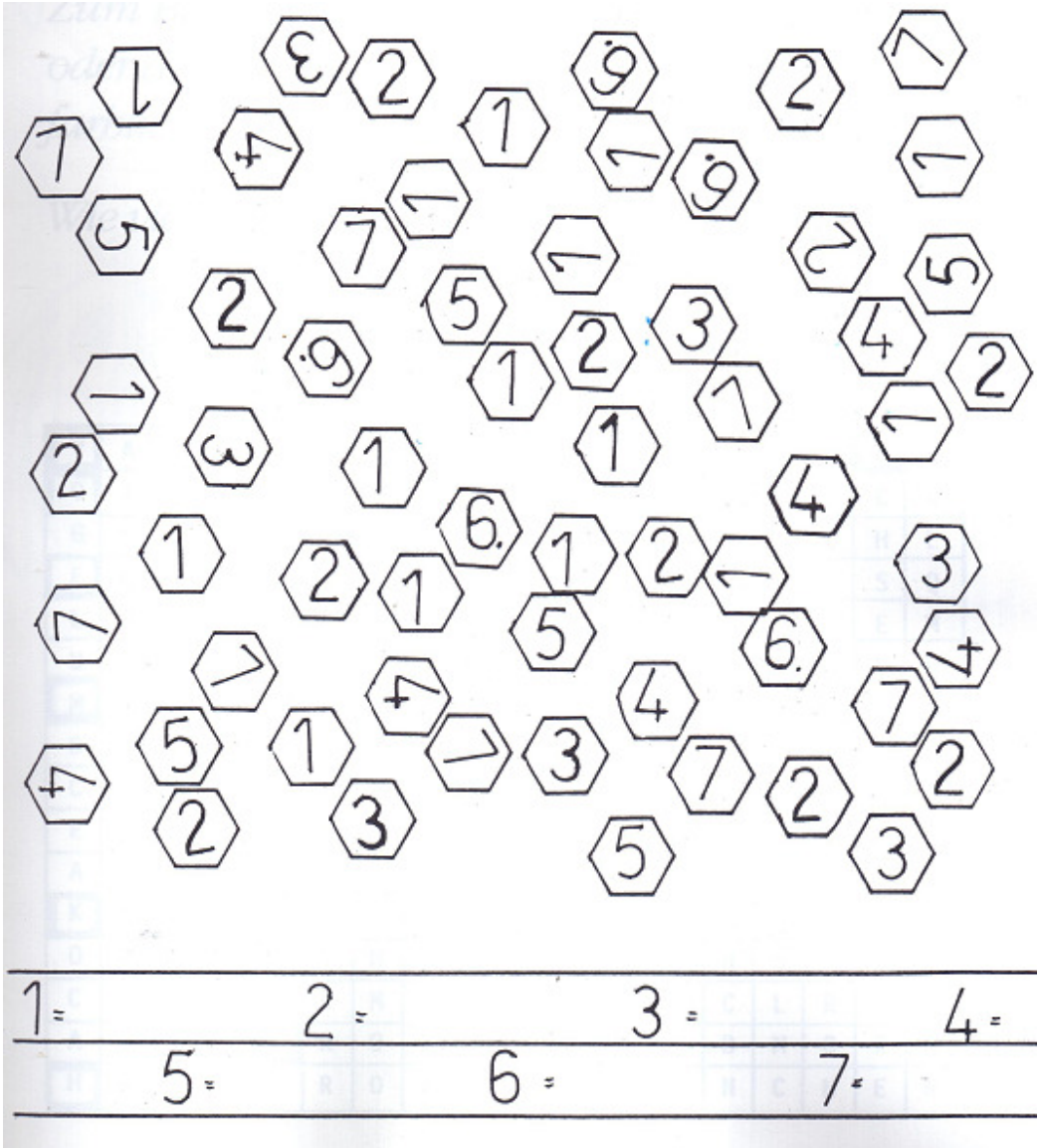

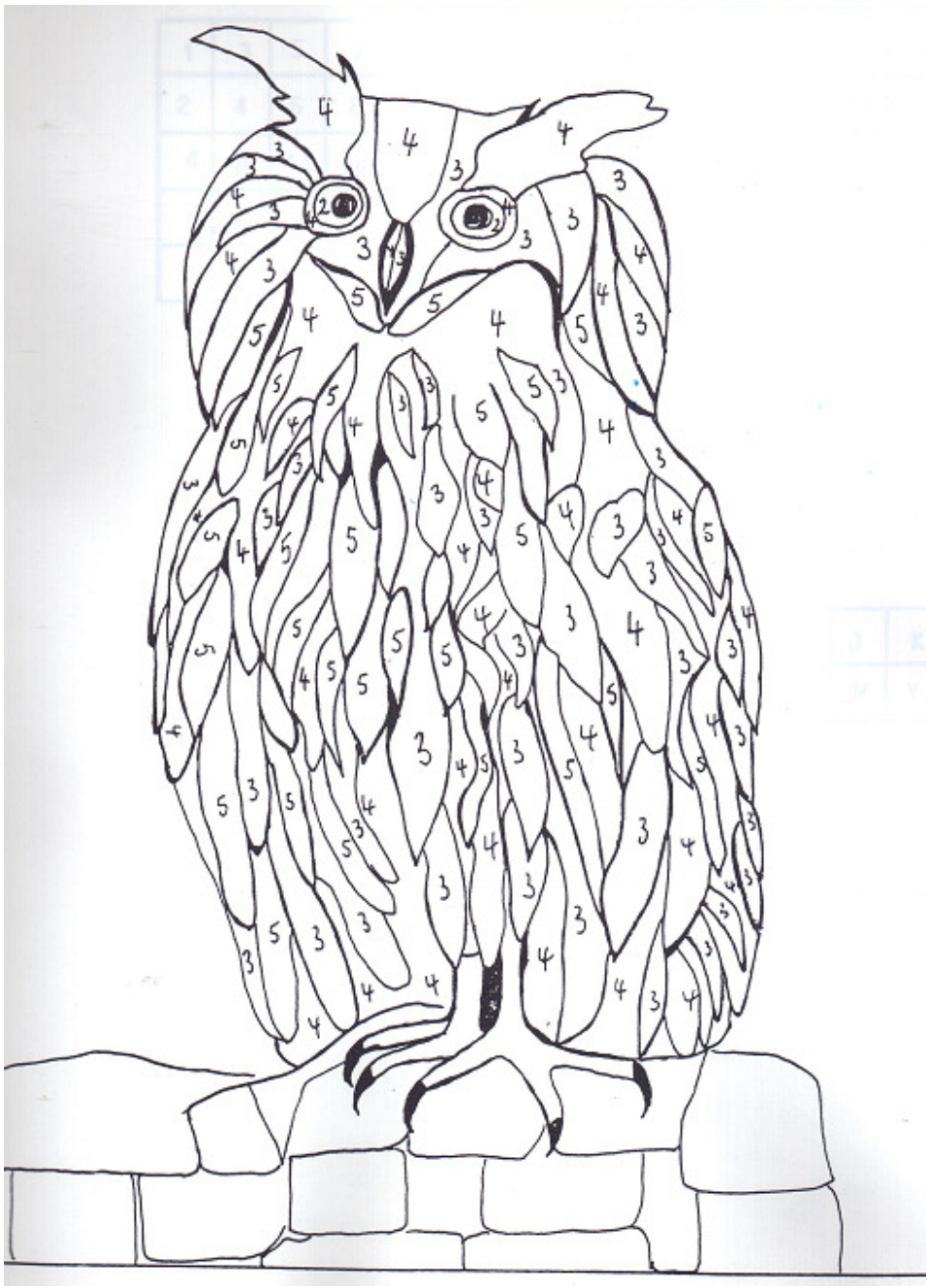

Colore con los colores siguientes:

1: negro, 2: naranja 3: marrón claro, 4: marrón oscuro, 5: blanco

¿Cómo encuentra el perro su caseta?

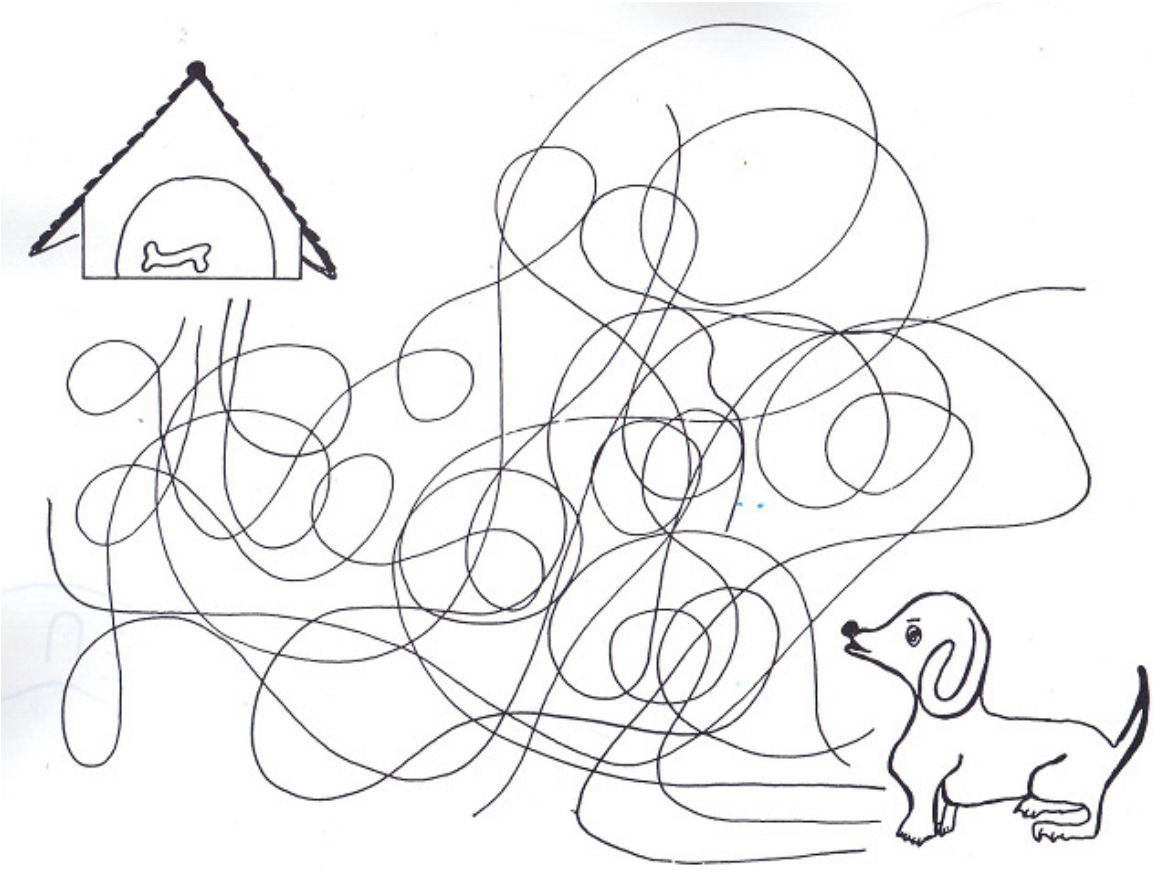

Completa los dibujos

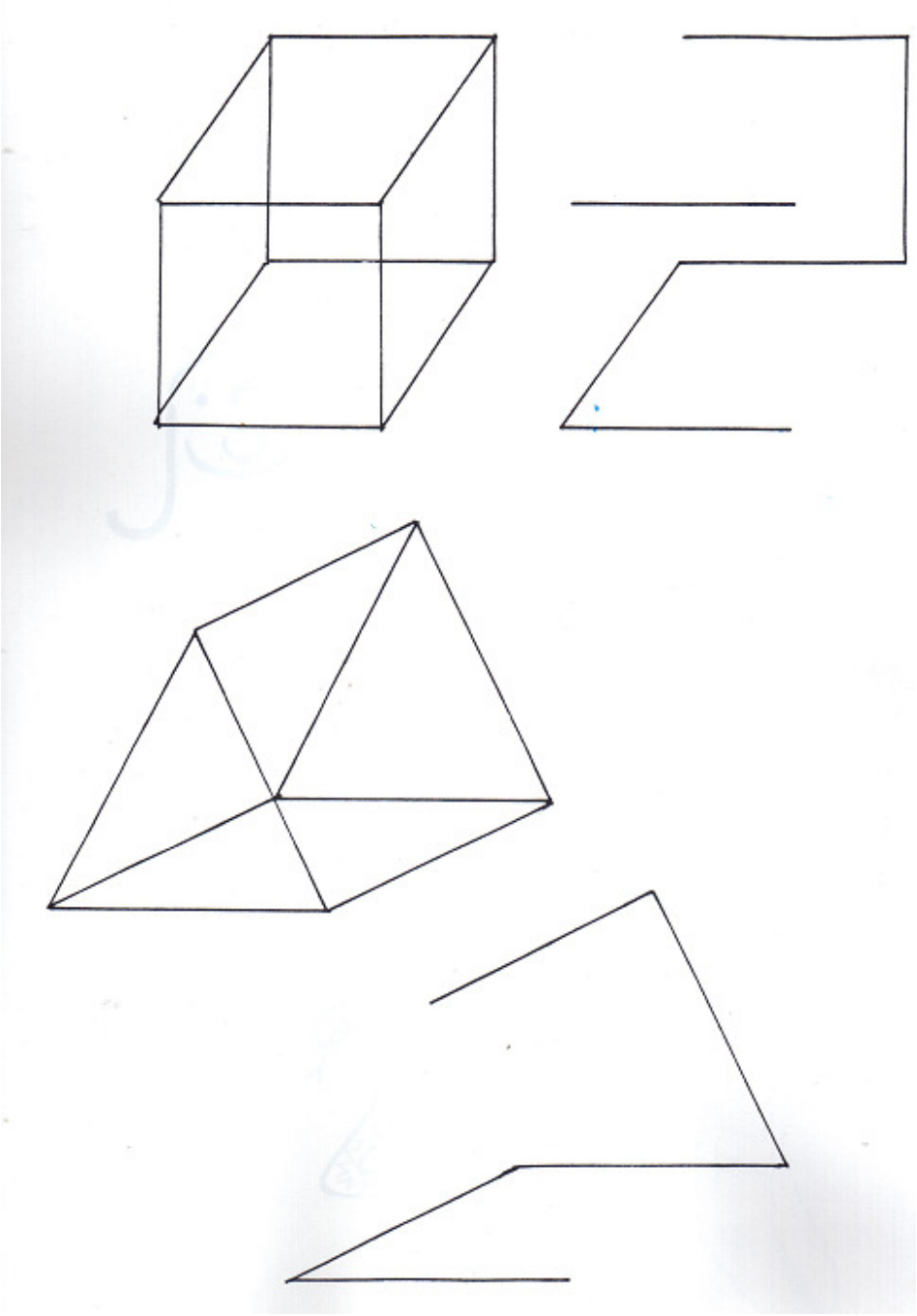

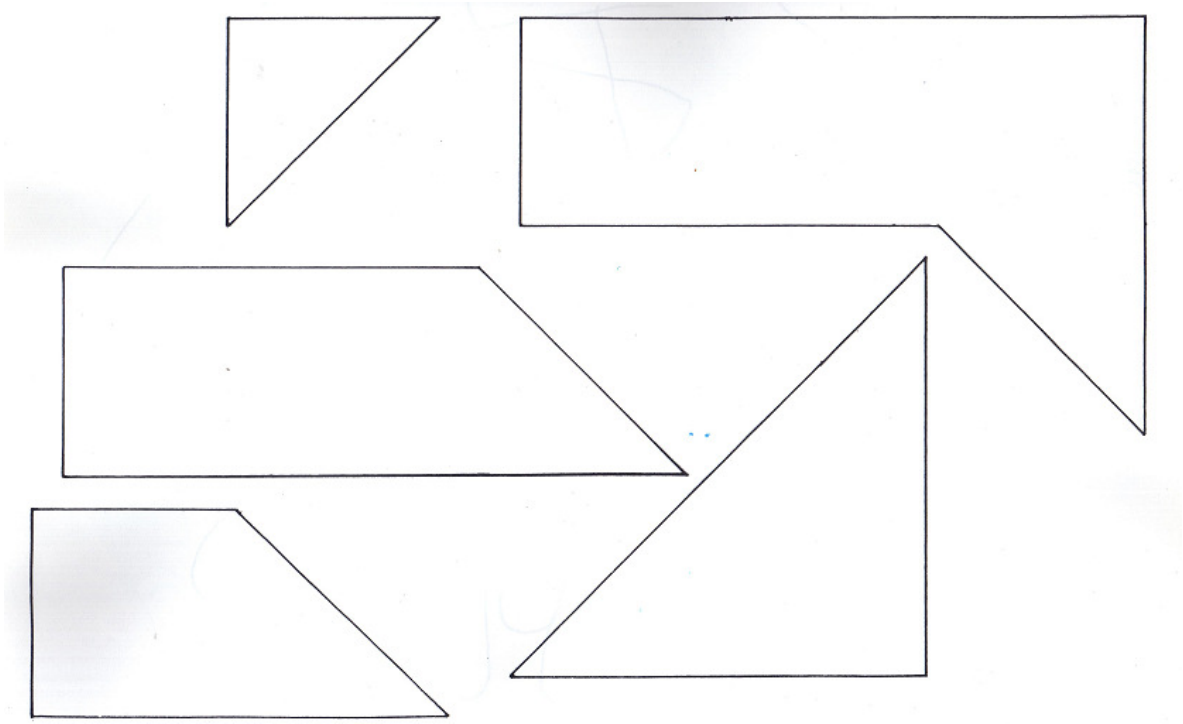

¿Cuántas veces cabe el triángulo en las otras figuras?

¿Cuántas manos puedes distinguir?

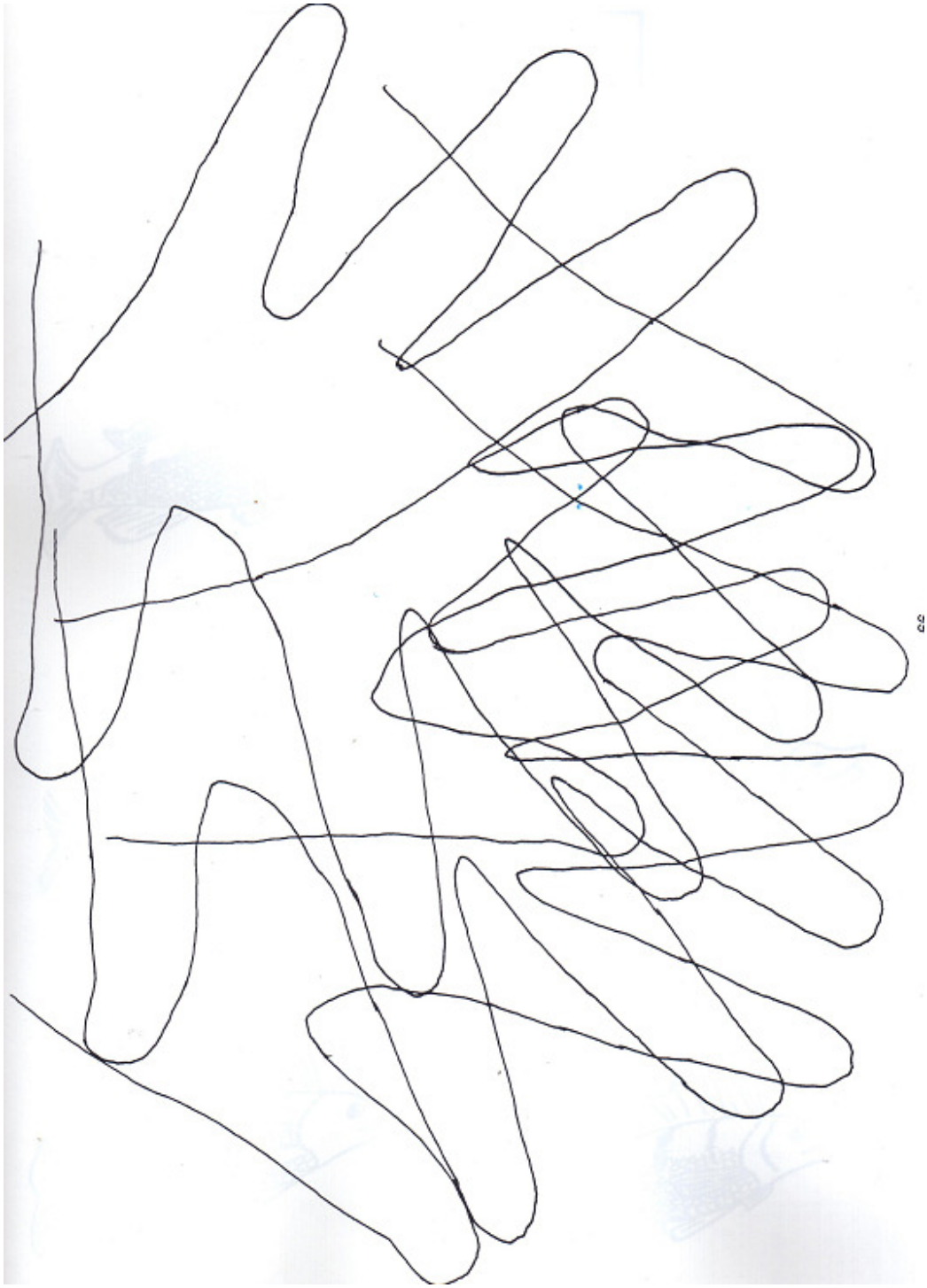

Cuál es el número de cada forma geométrica. ¿Cuántos son? Anótalo abajo.

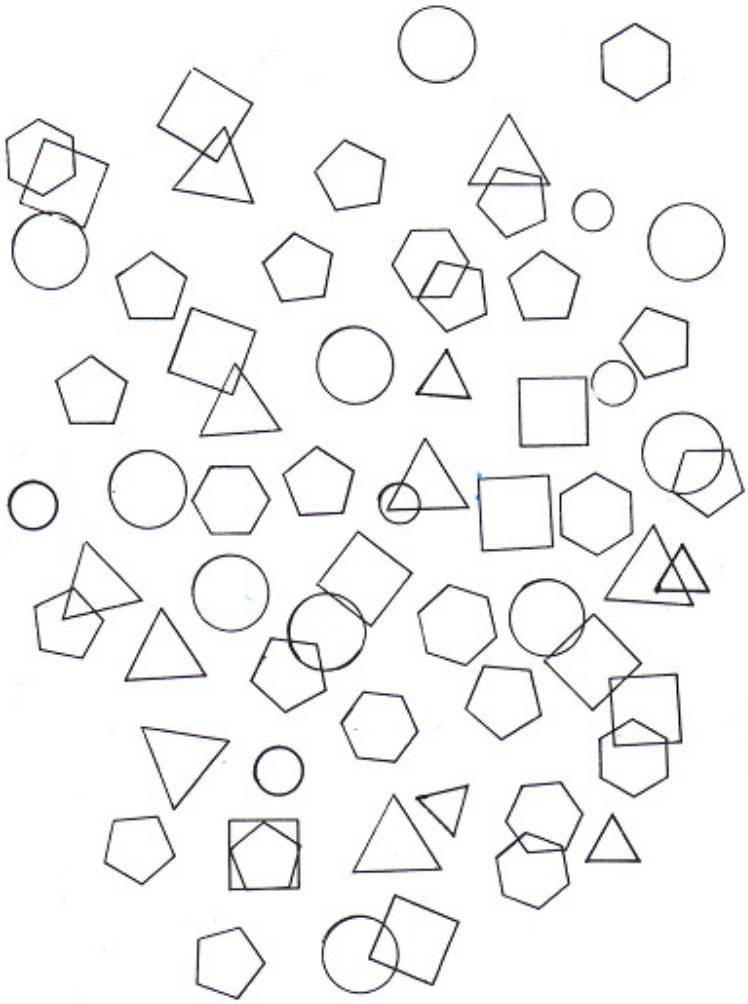

○ = △ = ⬠ = ⬡ =

□ = ○ = △ =

¿Cuántas tijeras puedes distinguir?

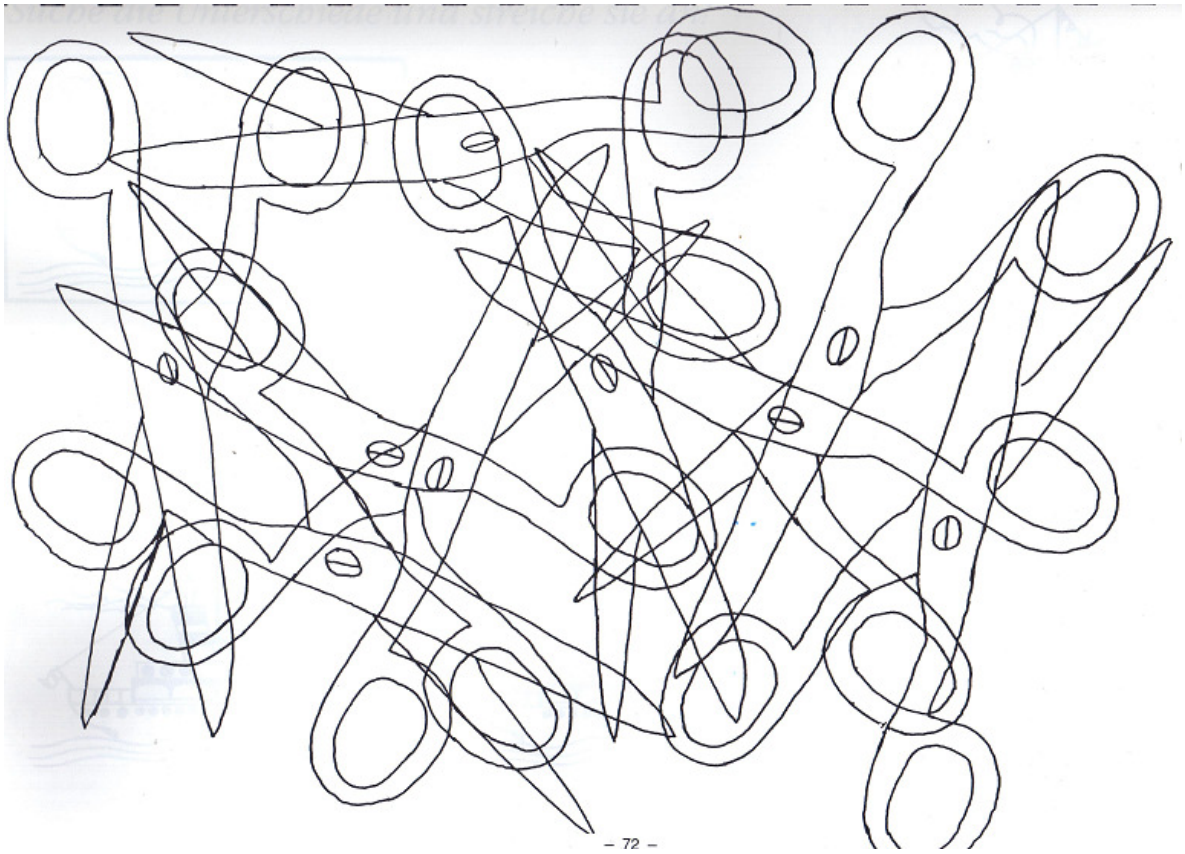

Completa los dibujos.

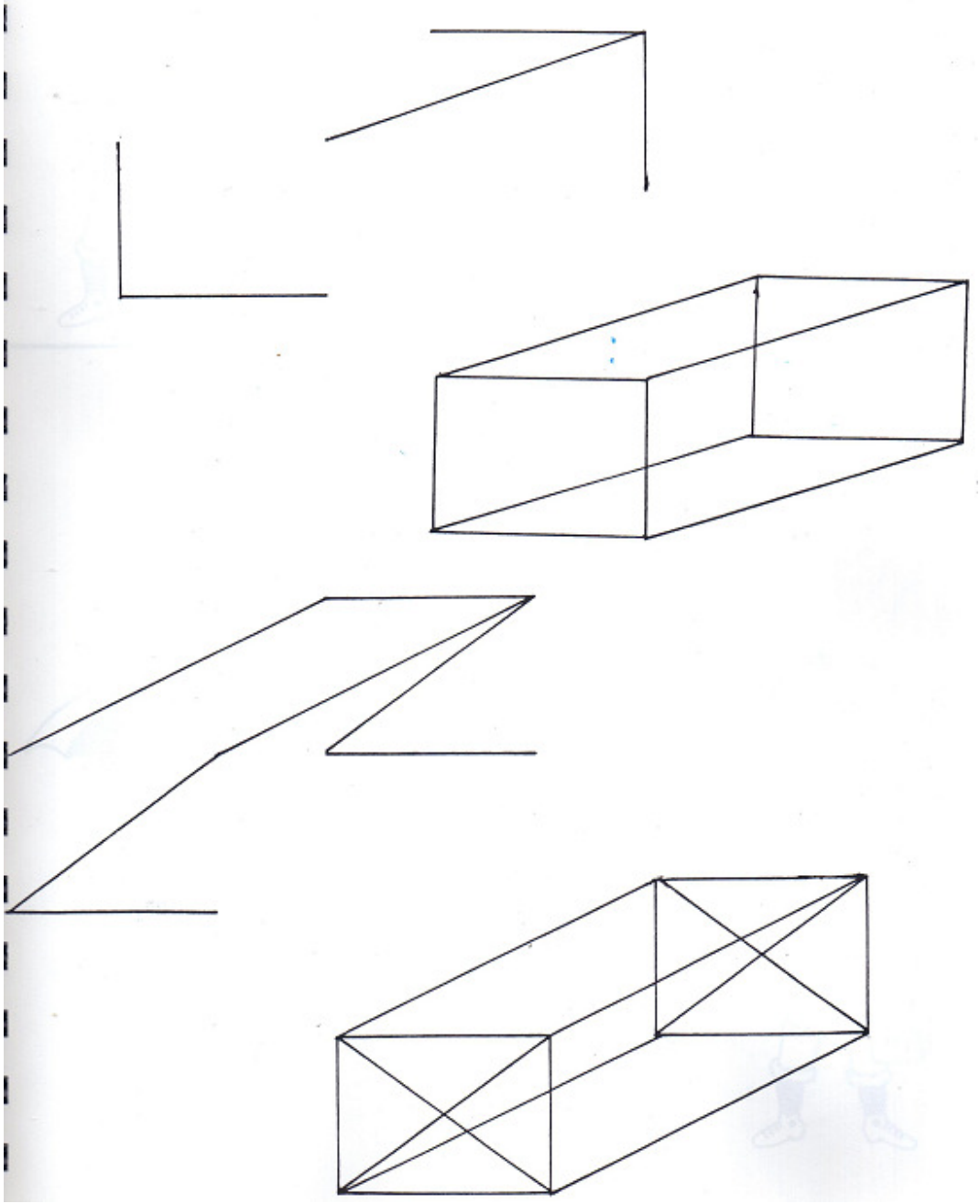